Впиши пропущенные числа.

| | | |
|---|---|---|
| 4 | | 6 |
| 7 | | 9 |
| 9 | 10 | |
| | 9 | 10 |

| | | |
|---|---|---|
| 12 | | 14 |
| 15 | 16 | |
| | 18 | |
| 11 | | 13 |

| | | |
|---|---|---|
| 18 | 19 | |
| | 15 | |
| 17 | | 19 |
| 18 | | 20 |

Напиши соседние числа.

| | | |
|---|---|---|
| | 9 | |
| | 12 | |
| | 7 | |

| | | |
|---|---|---|
| | 10 | |
| | 14 | |
| | 5 | |

| | | |
|---|---|---|
| | 11 | |
| | 19 | |
| | 16 | |

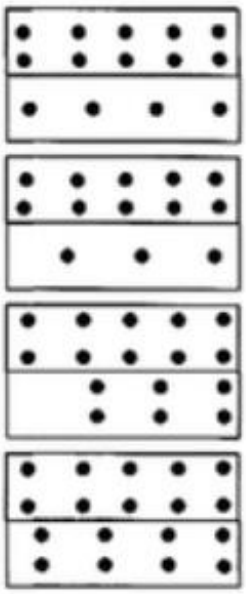

Найди пару, соедини линией.

13

16

14

18

Реши примеры.

| | | | |
|---|---|---|---|
| 10 + 1 → | | 10 + 6 → | |
| 10 + 2 → | | 10 + 7 → | |
| 10 + 3 → | | 10 + 8 → | |
| 10 + 4 → | | 10 + 9 → | |
| 10 + 5 → | | 10 + 10 → | |

Продолжи:

10 ○ ○ ○ ○ ○ ○ ○ ○ ○ 20

Соедини числа по порядку от 1 до 20.

12 7 2 15 10 16 3

17 5 20 1 14 18

6 13 11 8 19 4 9

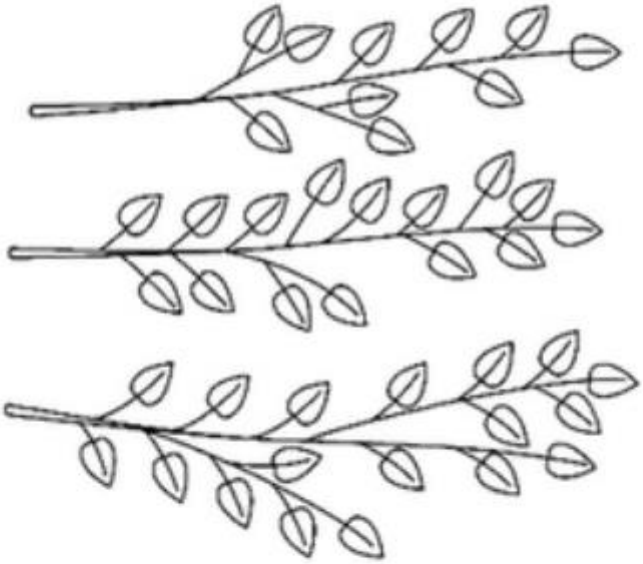

Сорви по одному листочку с каждой веточки. Напиши, сколько останется.

Продолжи ряд. Напиши цифры.

| | | | | | | | | | |
|---|---|---|---|---|---|---|---|---|---|
| 1 | 3 | 5 | | | | | | | 19 |
| 2 | 4 | 6 | | | | | | | 20 |

Соедини числа по порядку от 1 до 20.

12 7 2 15 10 16 3

17 5 20 1 14 18

6 13 11 8 19 4 9

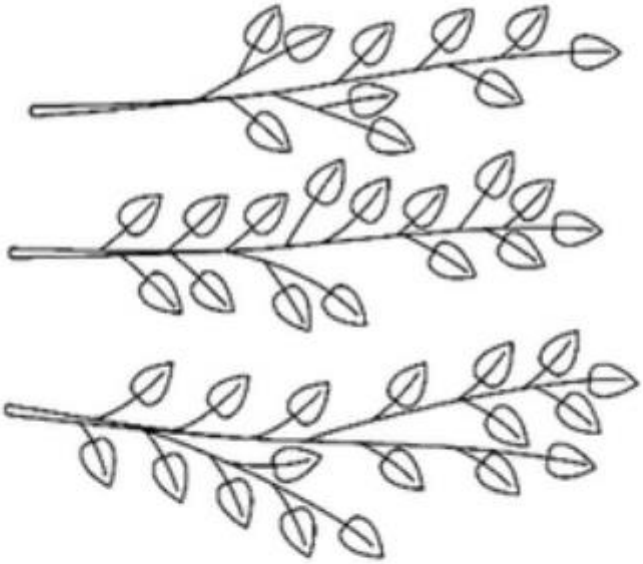

Сорви по одному листочку с каждой веточки. Напиши, сколько останется.

Продолжи ряд. Напиши цифры.

| | | | | | | | | | |
|---|---|---|---|---|---|---|---|---|---|
| 1 | 3 | 5 | | | | | | | 19 |
| 2 | 4 | 6 | | | | | | | 20 |

# Лабиринты

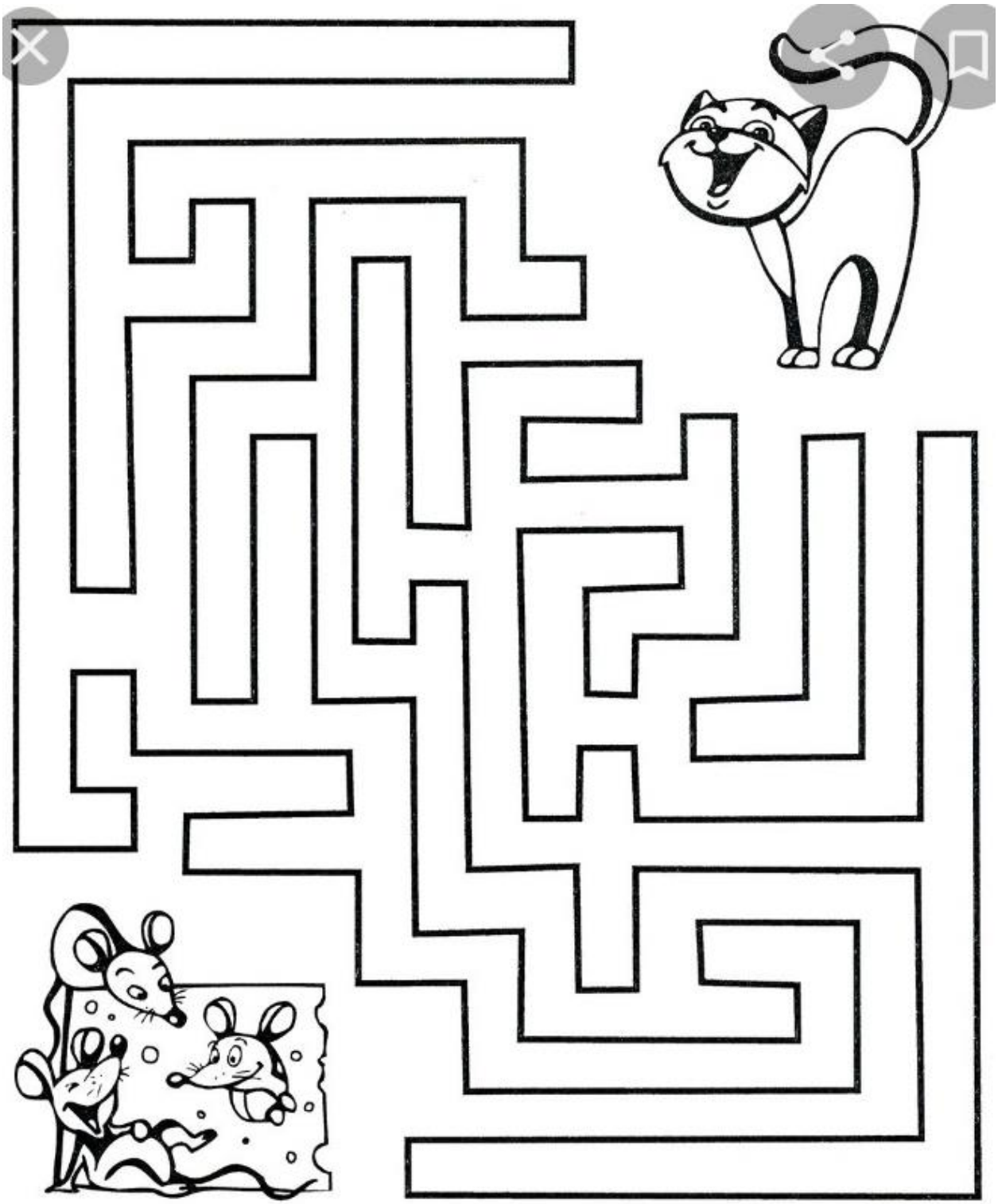

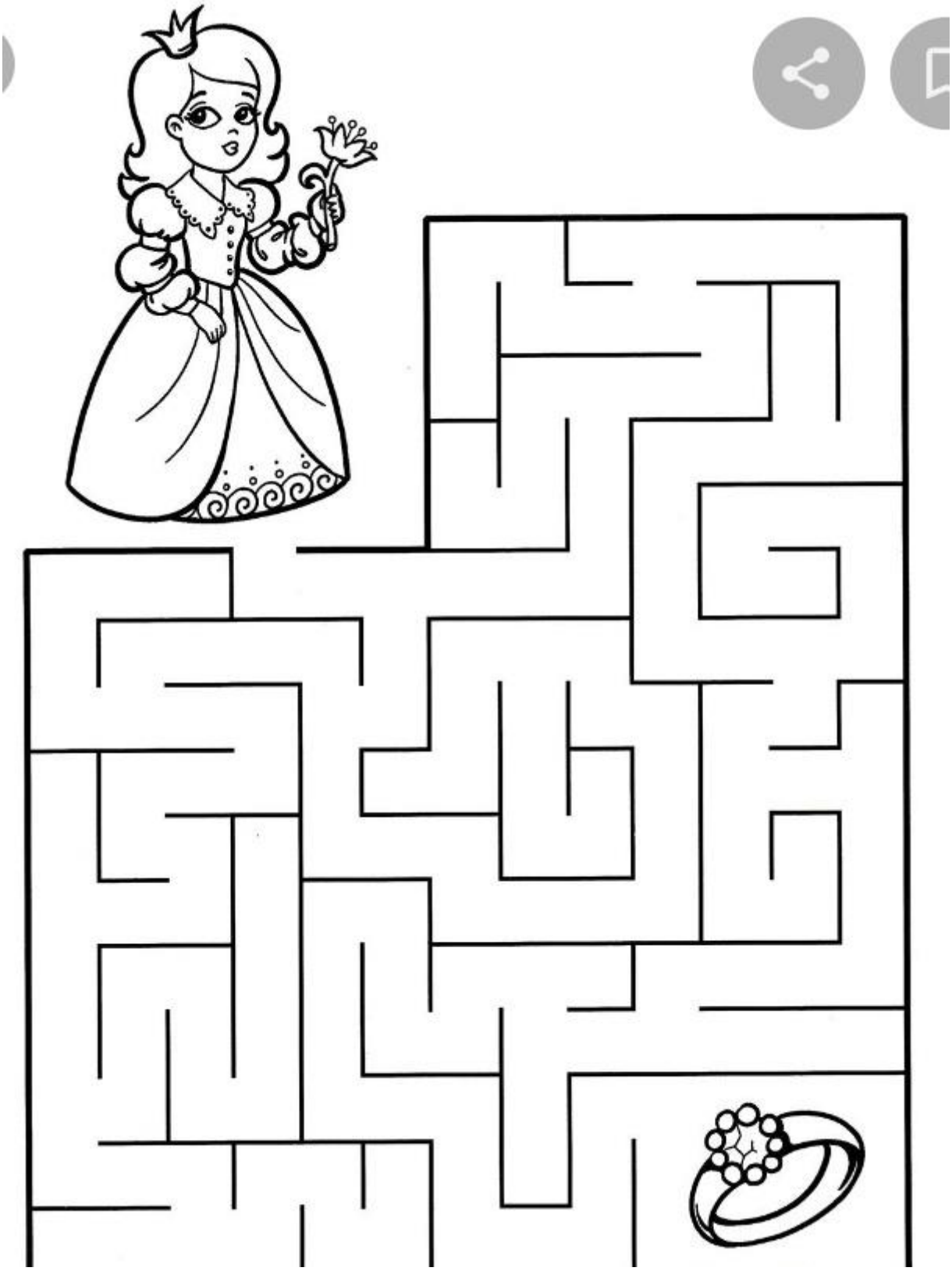

# Игры с палочками на смекалку

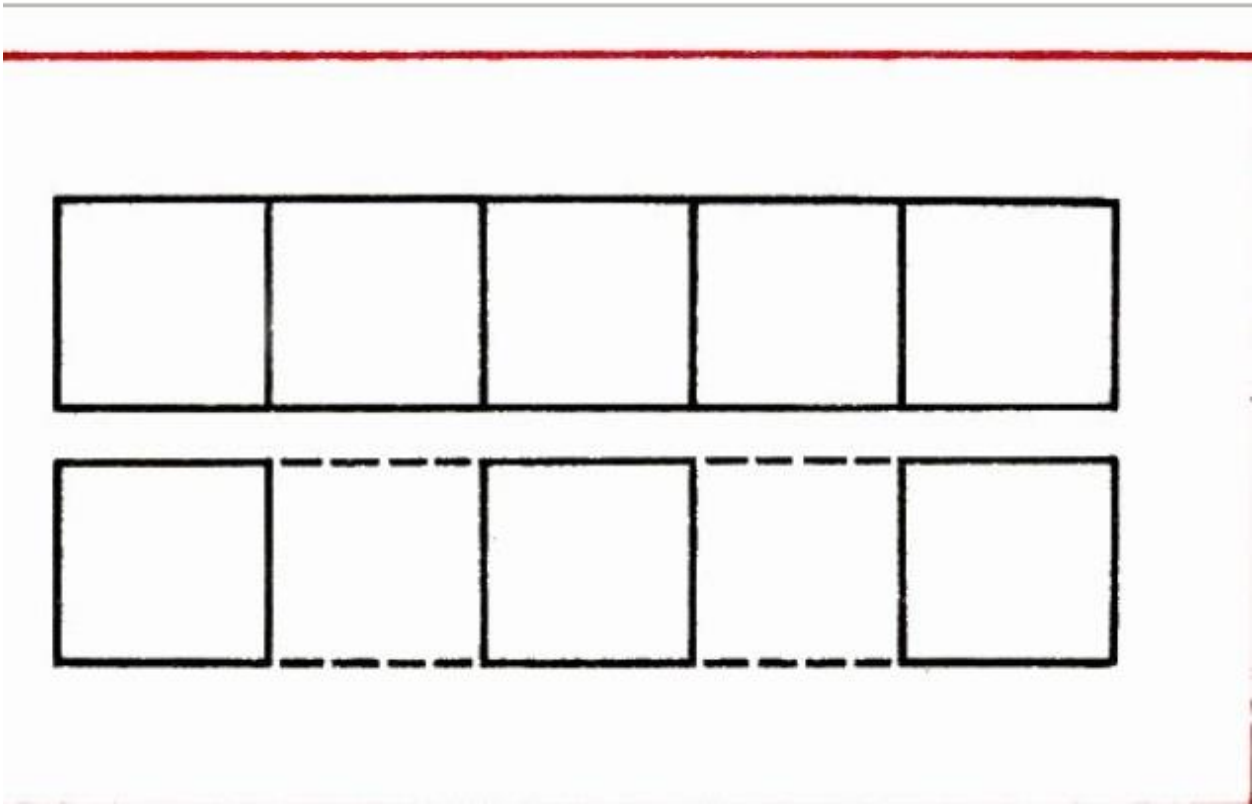

. В фигуре из 5 квадратов убрать 4 палочки, чтобы осталось 3 квадрата (рис. 13).

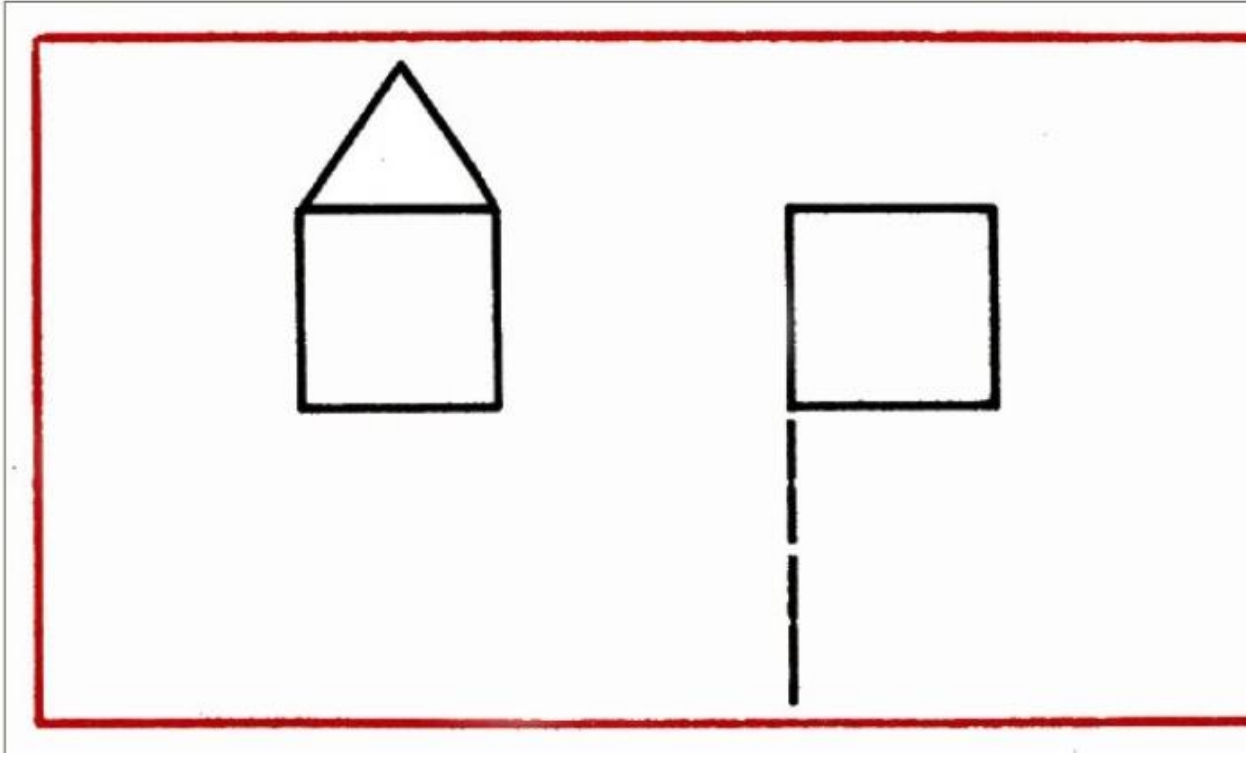

Составить домик из 6 палочек, а затем переложить 2 палочки так, чтобы получился флажок (рис. 6).

# Выложи из палочек

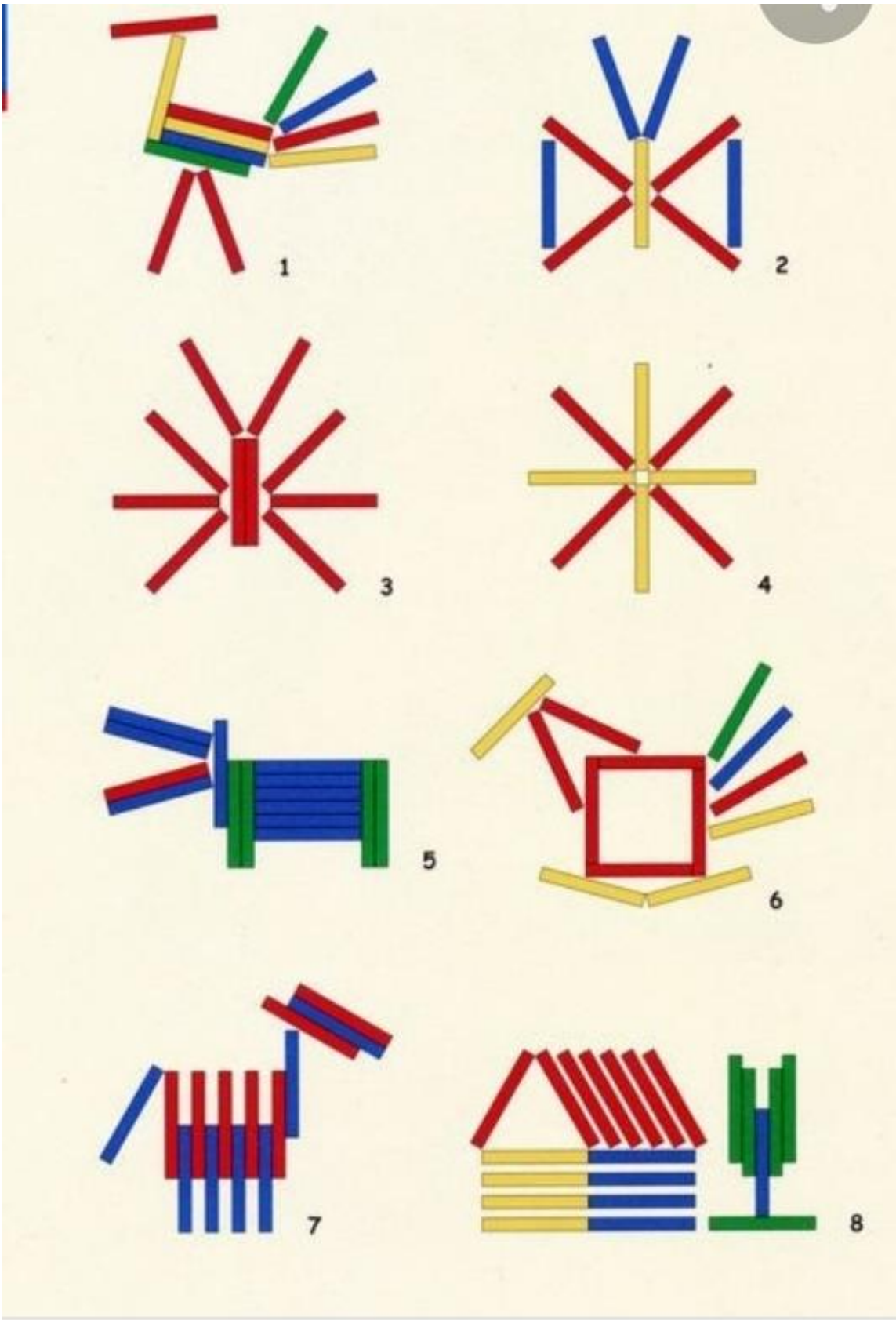