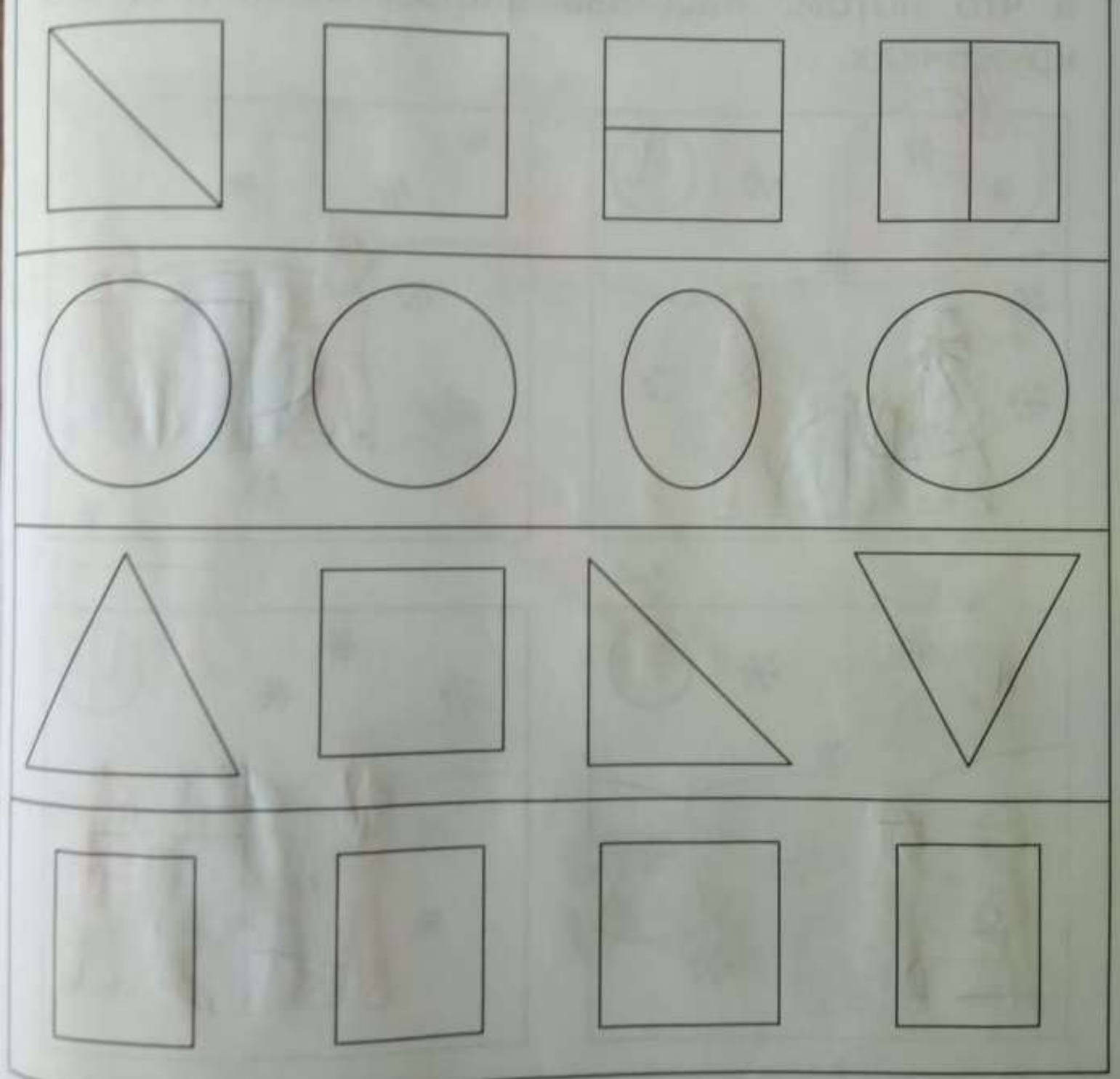

Найди лишнюю фигуру и раскрась её.

Занятие 22

1

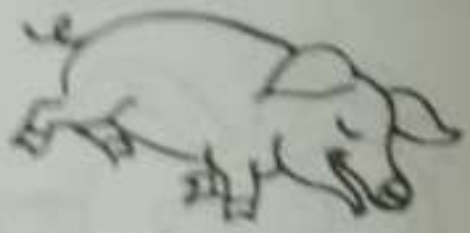

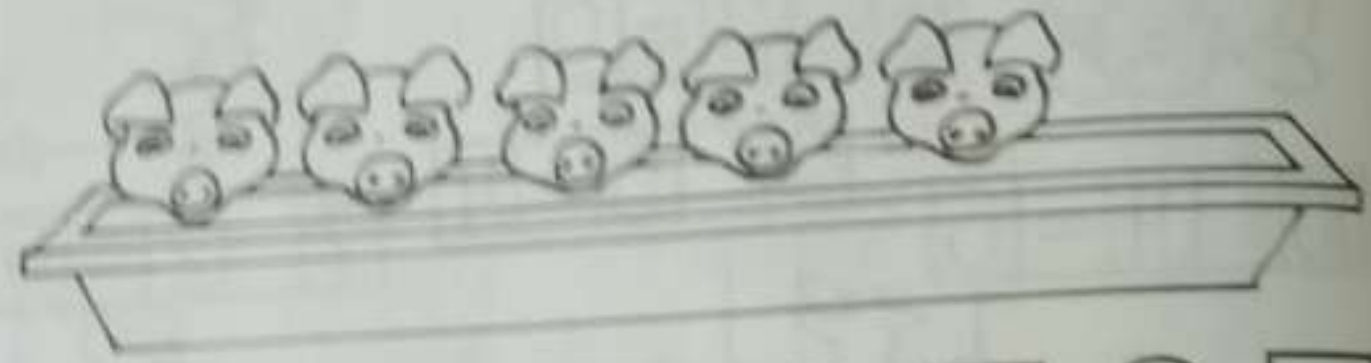

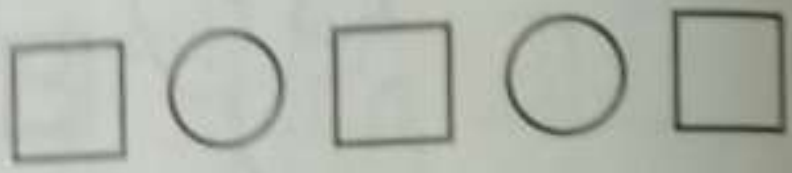

Составь задачу про поросят и запиши ее решение.

2 Шесть щенят и мама-лайка, сколько будет? Сосчитай-ка. Запиши решение задачи.

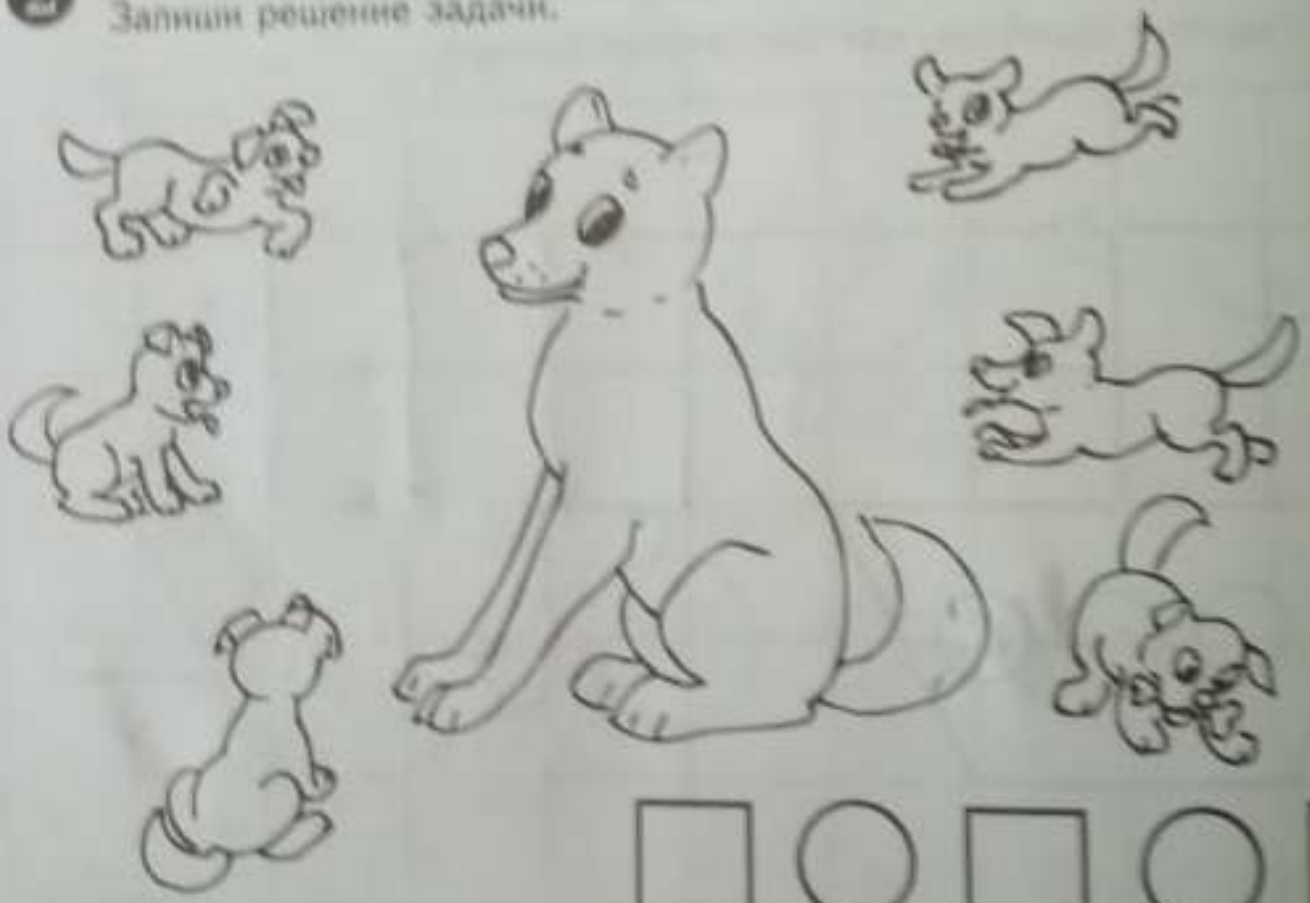

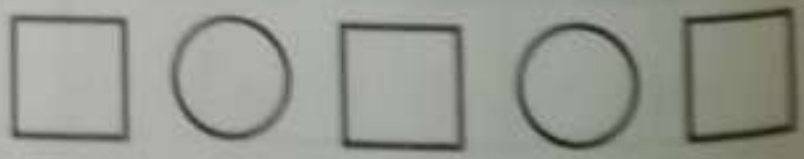

3 Напиши в квадрате, сколько друзей играло на полянке.

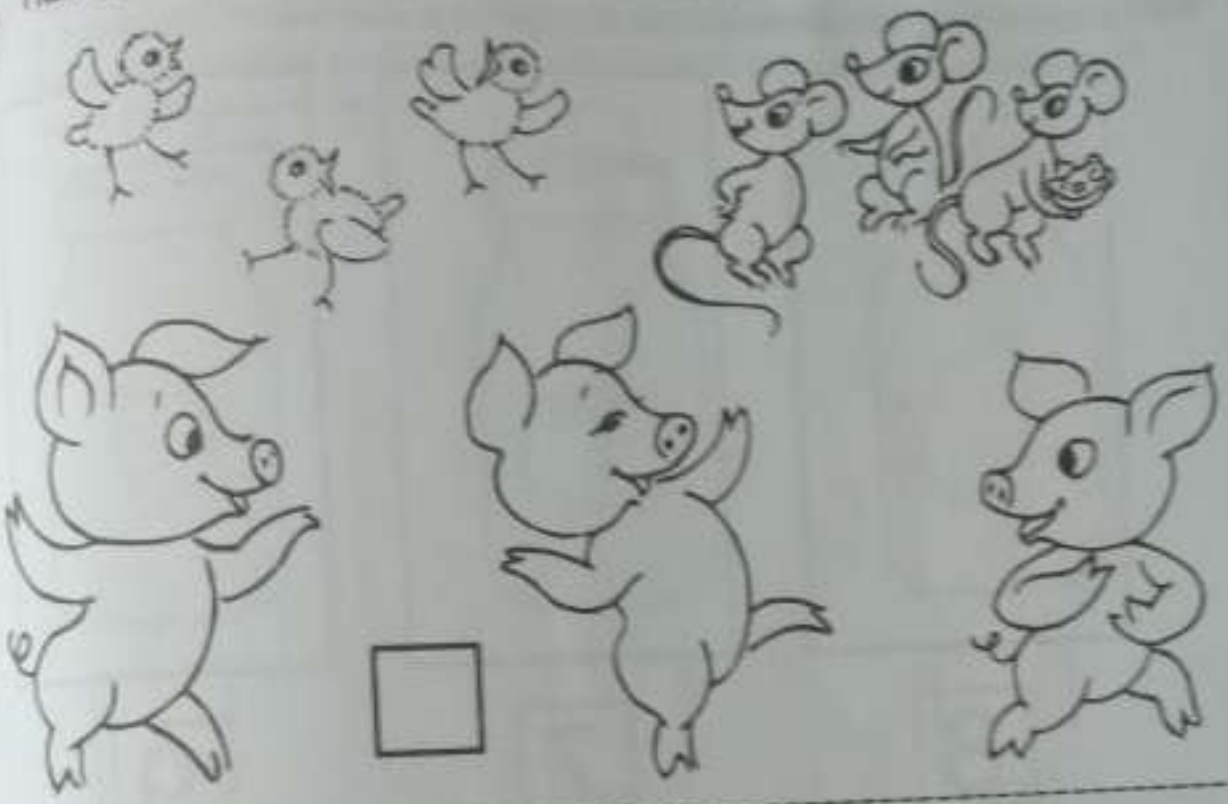

4 Нарисуй машину, как показано на рисунке.

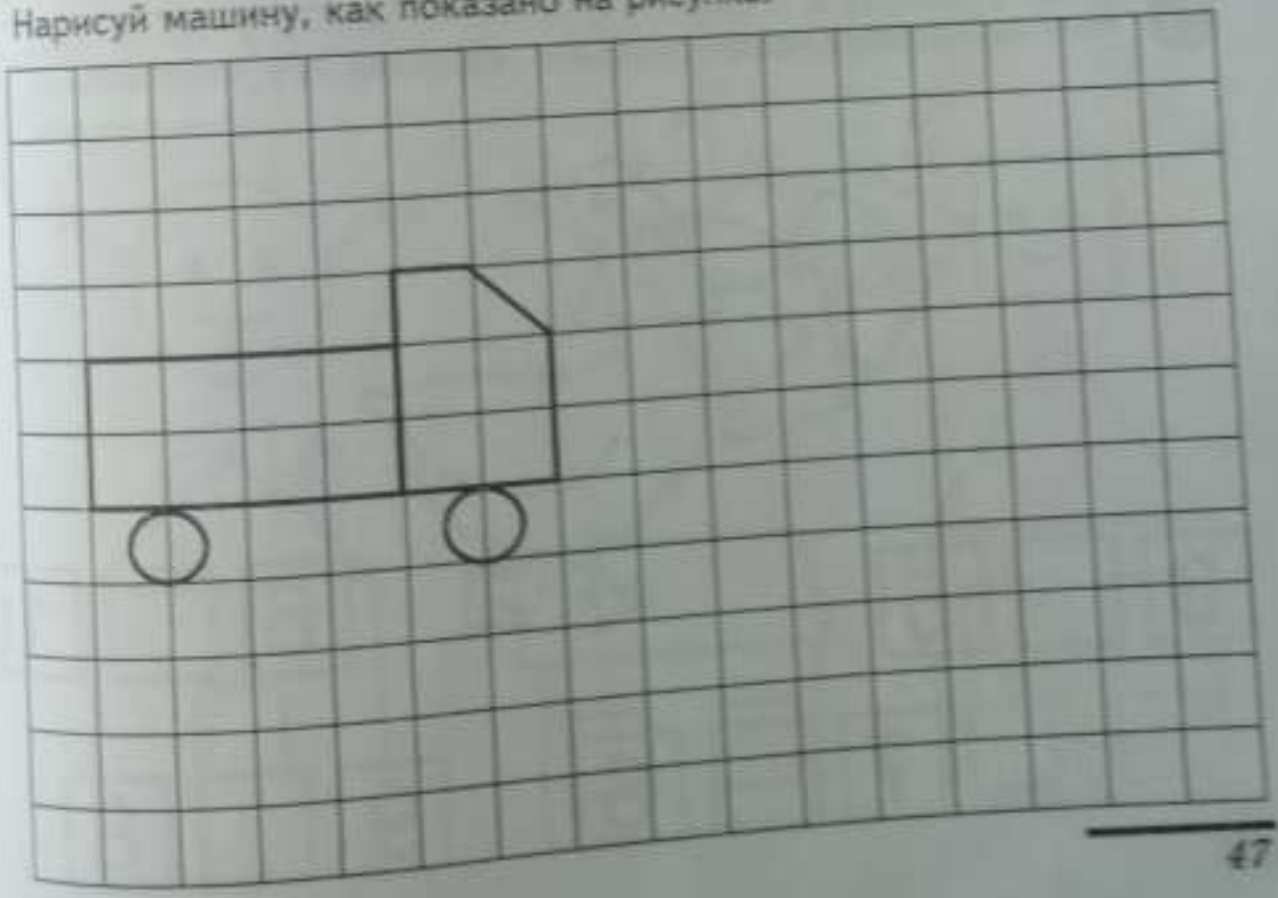

Занятие 23

1

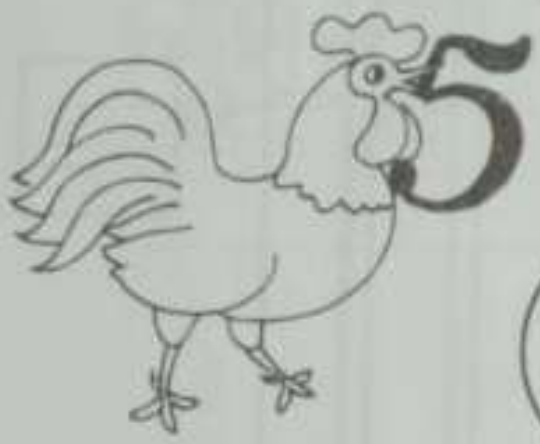

Соедини линией цифру 5, которую держит петушок с примерами, в ответе которых получится пять.

4+1

2+4

6–1

7–2

8–2

3+2

2

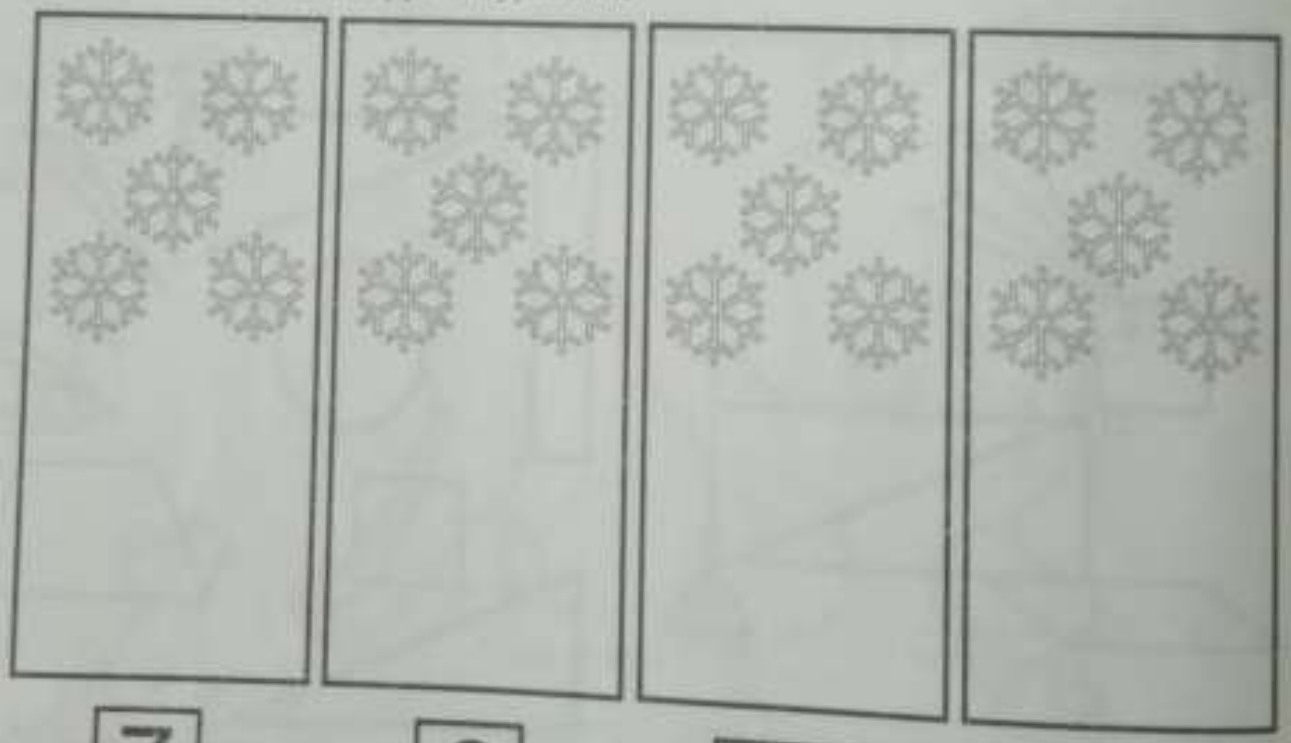

Дорисуй снежинки в прямоугольниках так, чтобы их количество соответствовало цифре под ними.

7 8 10 9

3

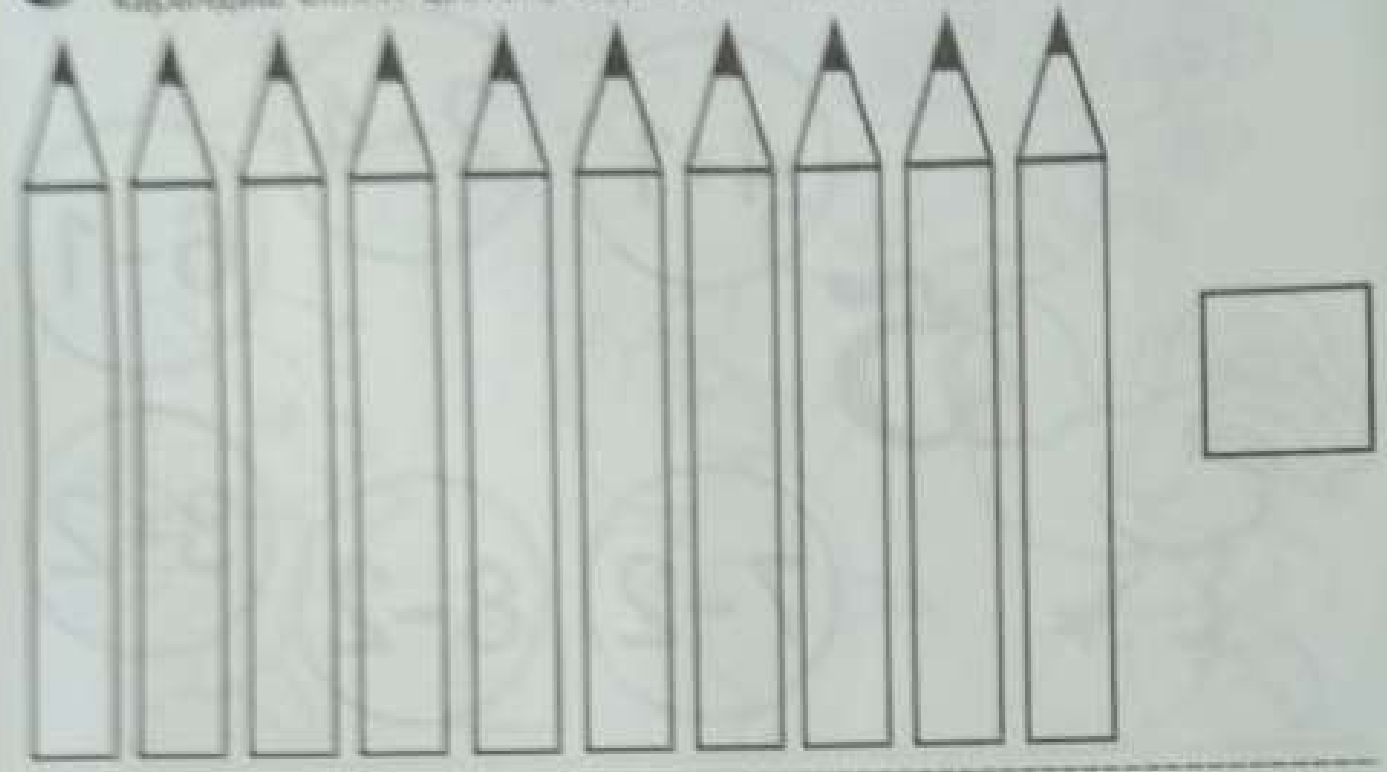

Напиши в квадрате, сколько карандашей. Закрась третий по счету карандаш синим цветом, седьмой — желтым, девятый — красным.

4

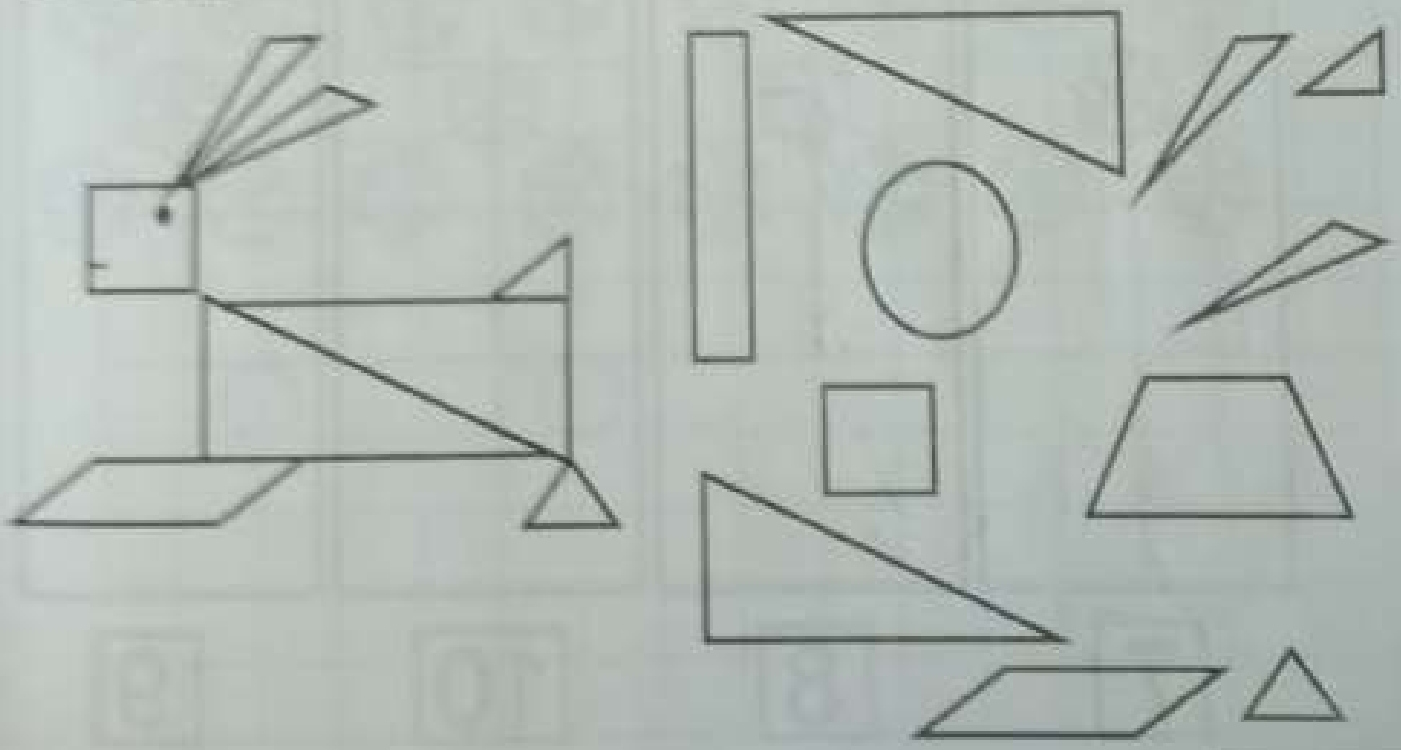

Закрась справа геометрические фигуры, из которых составлен заяц.